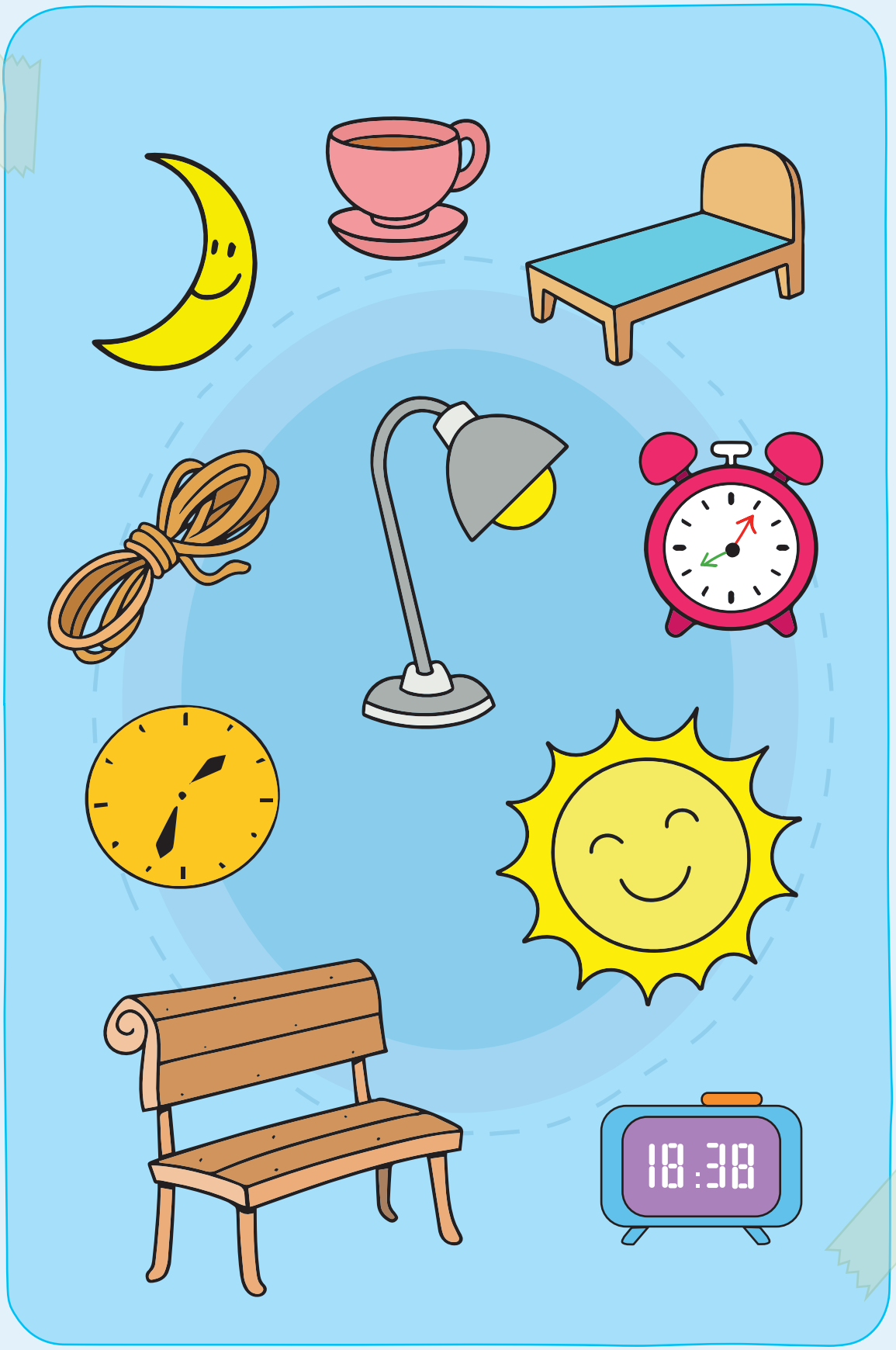

با کمک کدام‌یک از شکل‌های زیر متوجه حرکت زمان می‌شویم؟ دورش خط بکش.

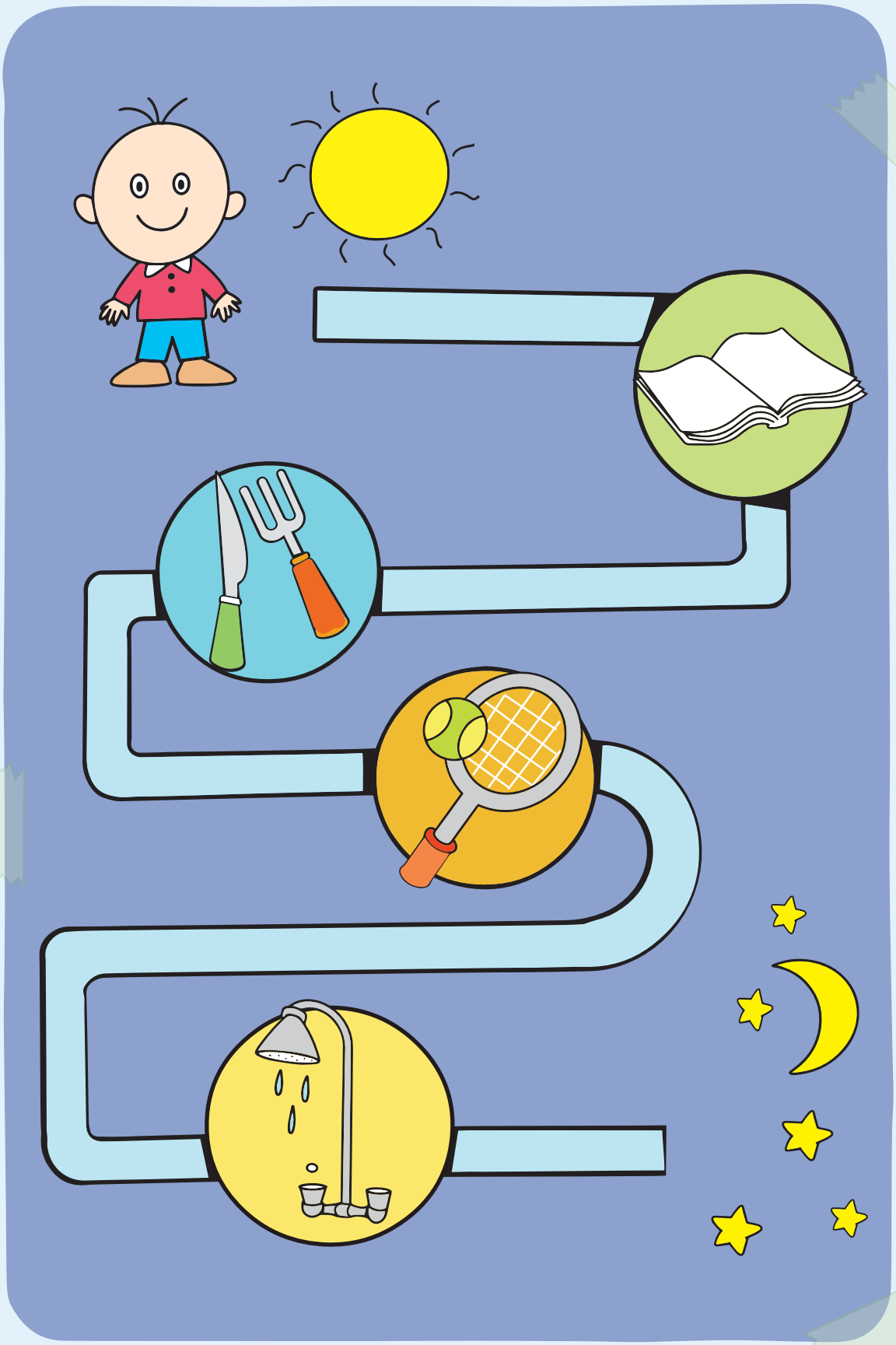

صبح را به شب وصل کن و بگو تو یک روز این پسربچه چه کارهایی باید انجام بدهد؟

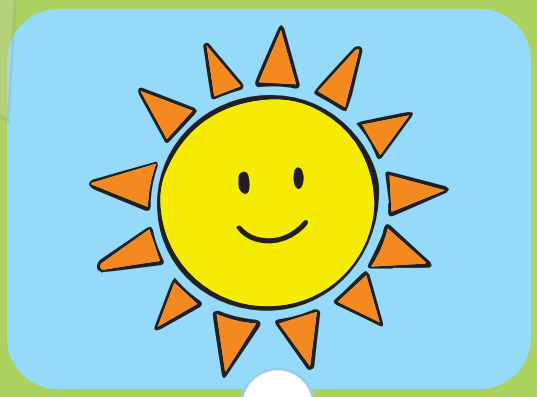

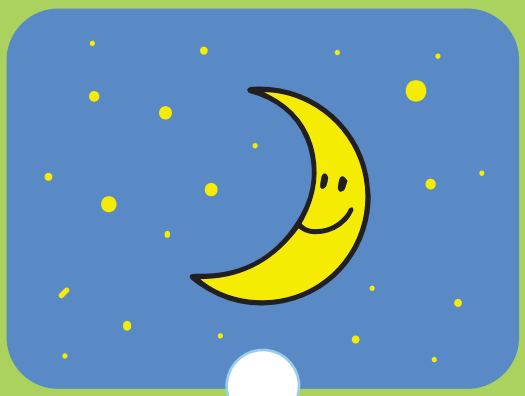

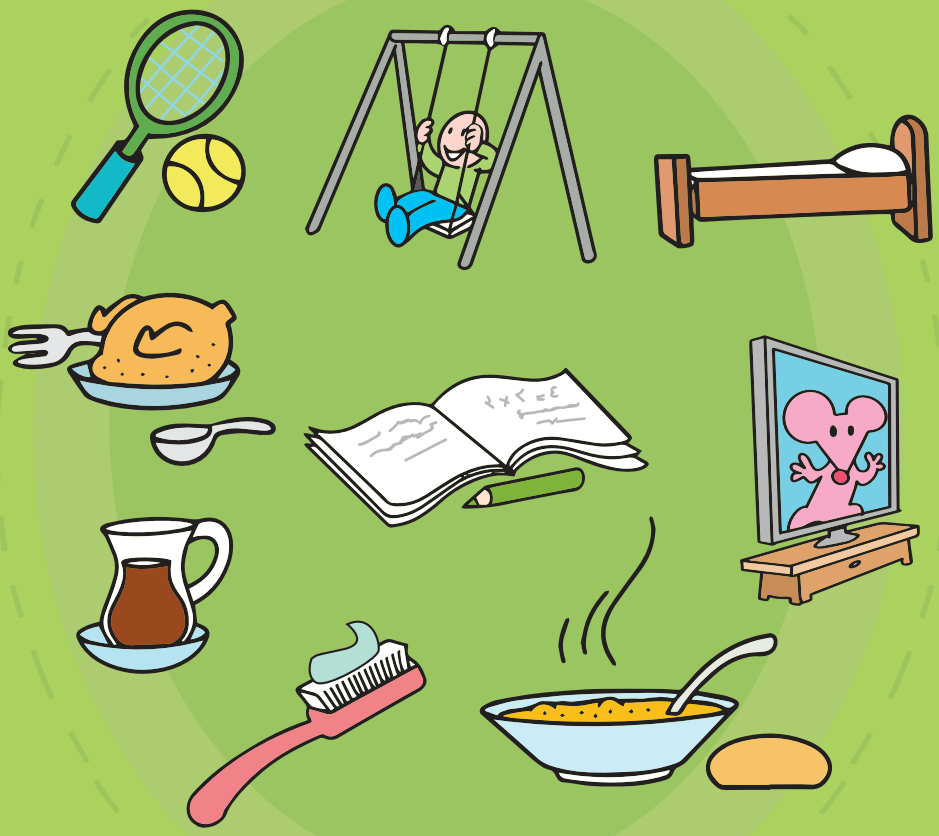

کدام کارها را صبح و کدام کارها را شب انجام می‌دی؟ آن‌ها را به خورشید (روز) و ماه (شب) وصل کن.

جهت فلش‌ها را دنبال کن و بگو پسربچه به ترتیب چه کارهایی باید انجام دهد؟

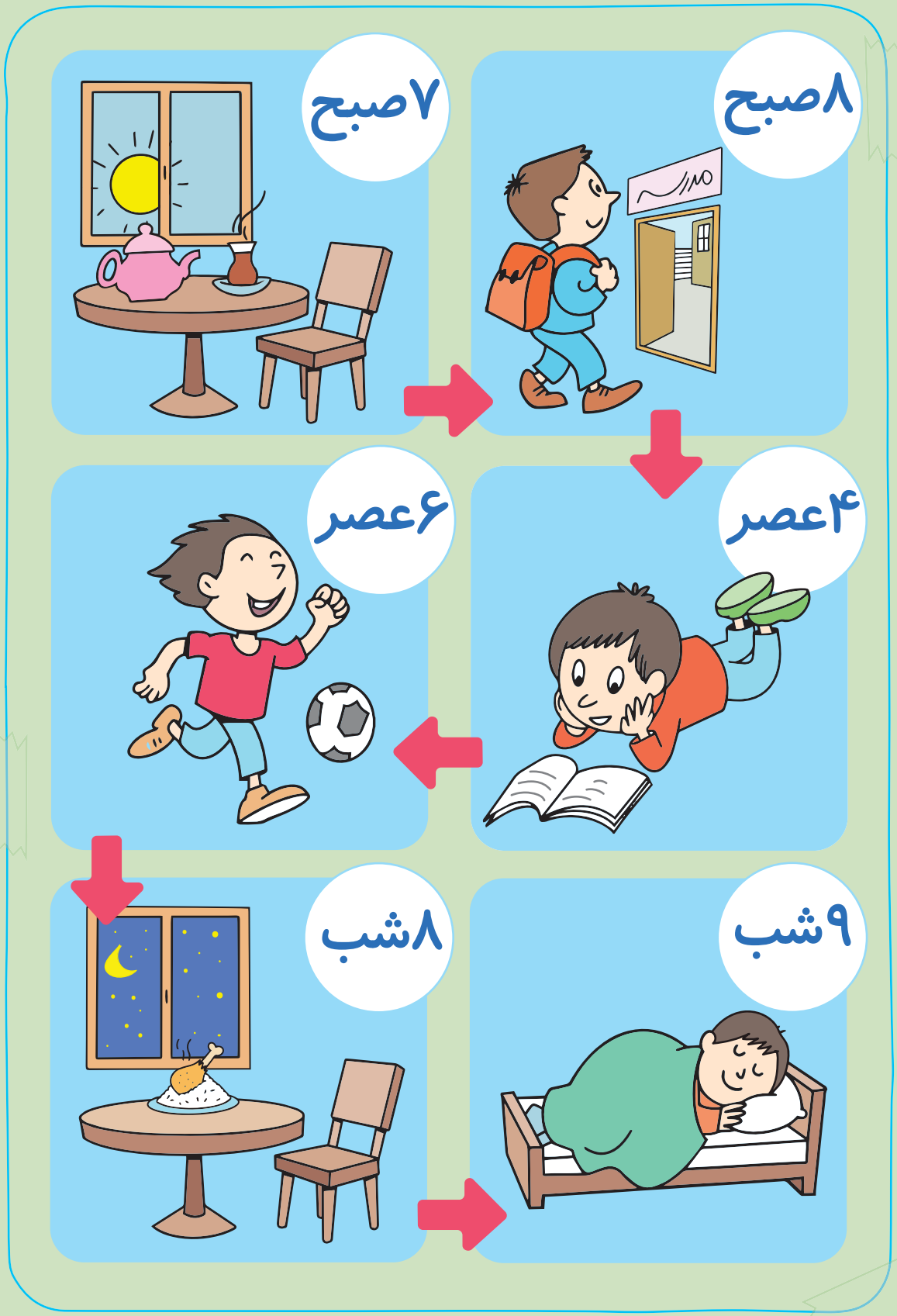

در هر کدام ساعت چند است؟